Fitxa 2: Dibuix tècnic

1.

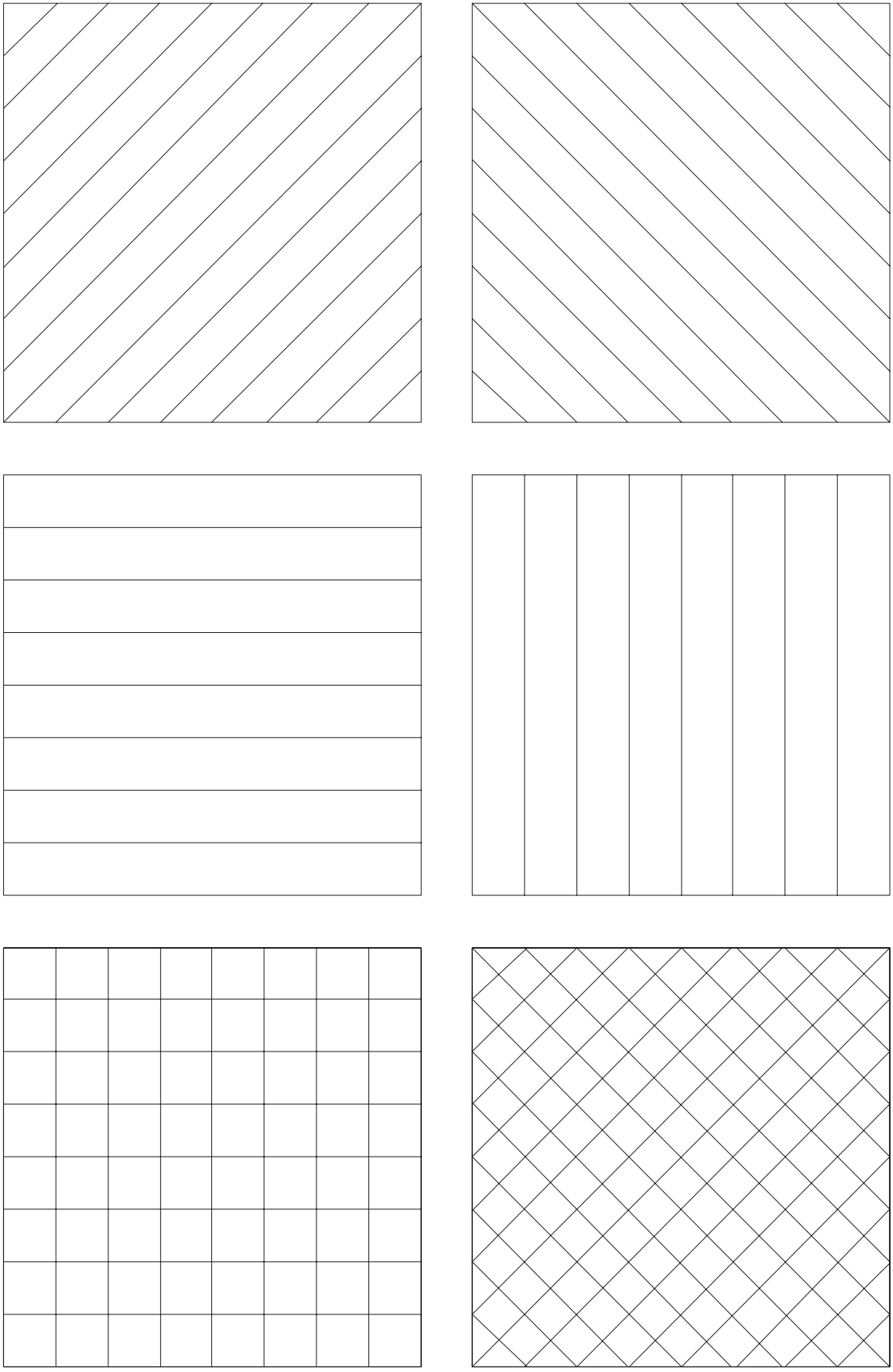

Amb els escaires dibuixa en un full blanc els models següents: (fes-ho en quadrats de 80mm)

2. Amb els escaires dibuixa en un full blanc els angles indicats.
   a) 75º
   b) 120º
   c) 150º
   d) 240º

3. Fent servir els escaires i el compàs traça un quadrat de costat 60mm i un rectangle de costats 70 mm i 40 mm.

4.

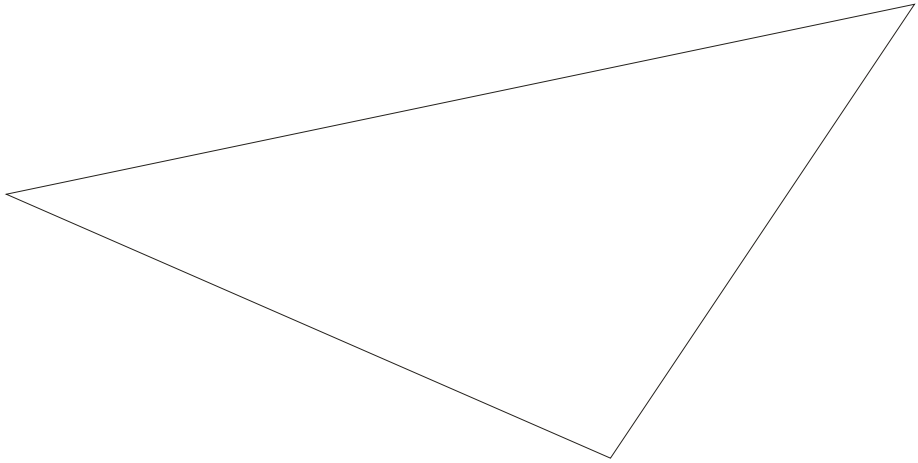

Traça una figura com la del model. Quin estris de dibuix has fet servir?

5. Reprodueix la figura

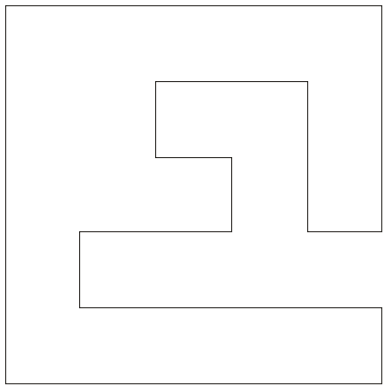